Serpent de calculs 0-10

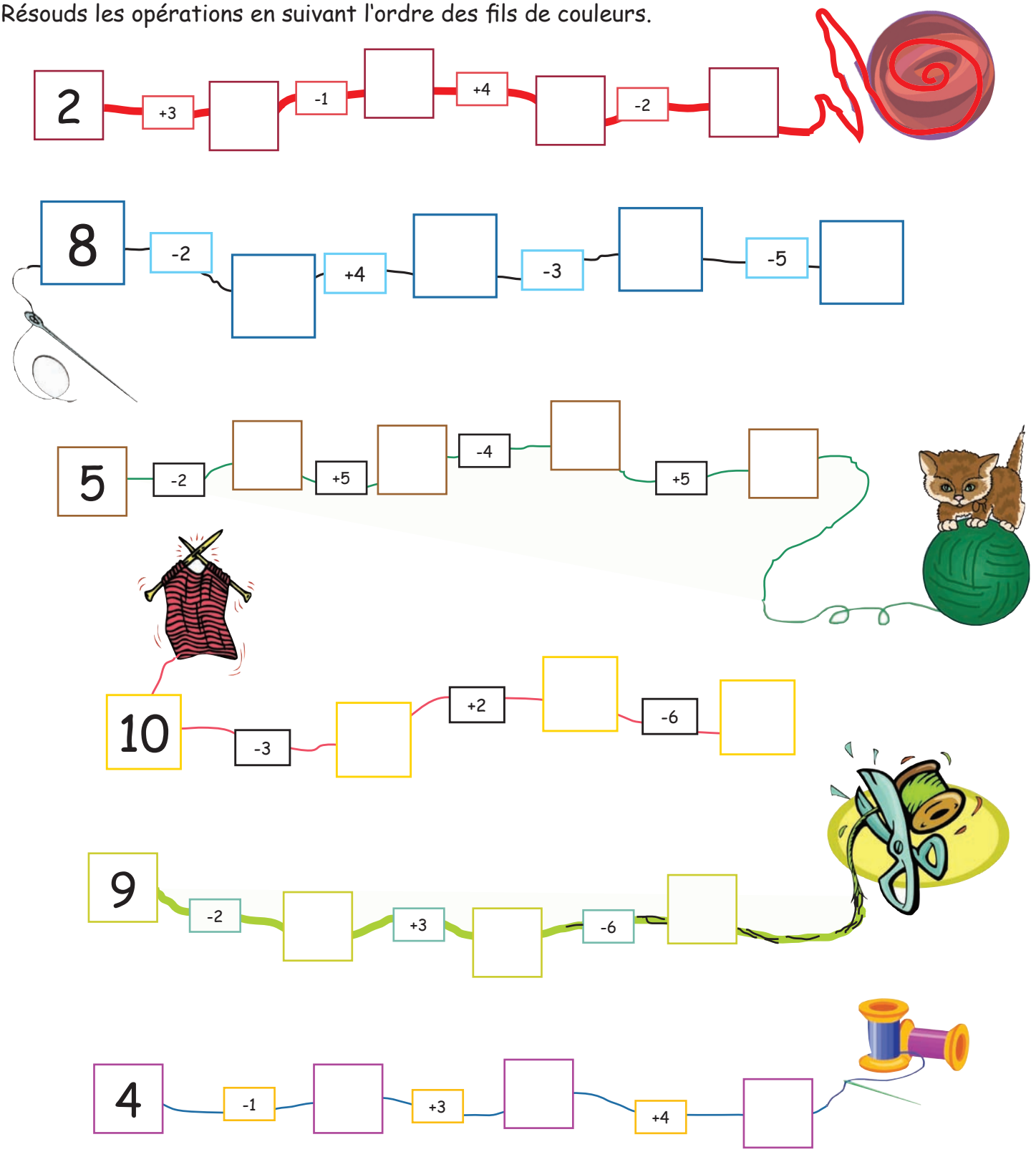

Résouds les opérations en suivant l'ordre des fils de couleurs.

JI © Aduis